Visio – 5C
Jeudi 16 septembre

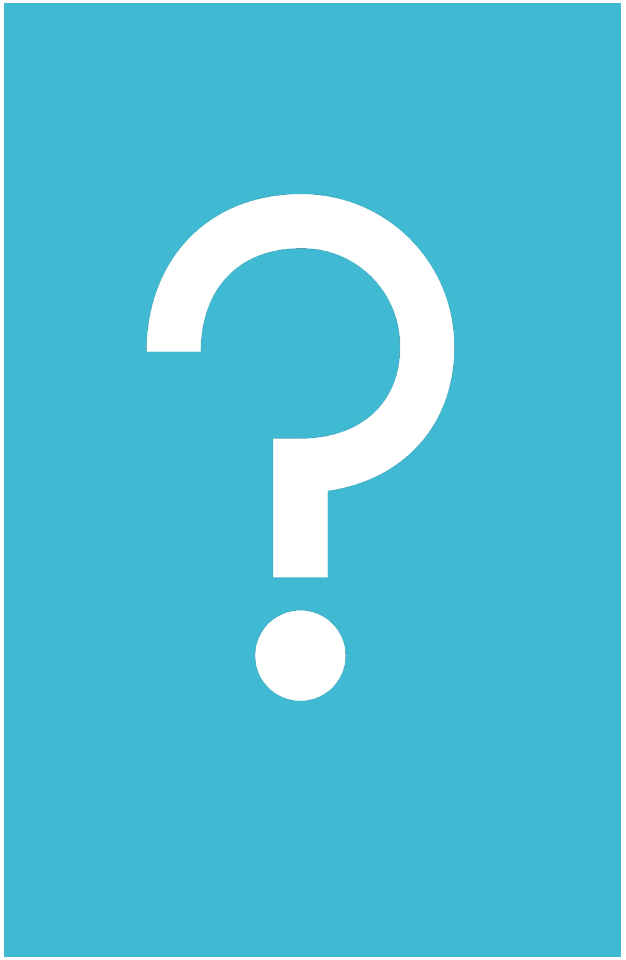

Chiffre ou nombre ?

Chiffre ou nombre ?

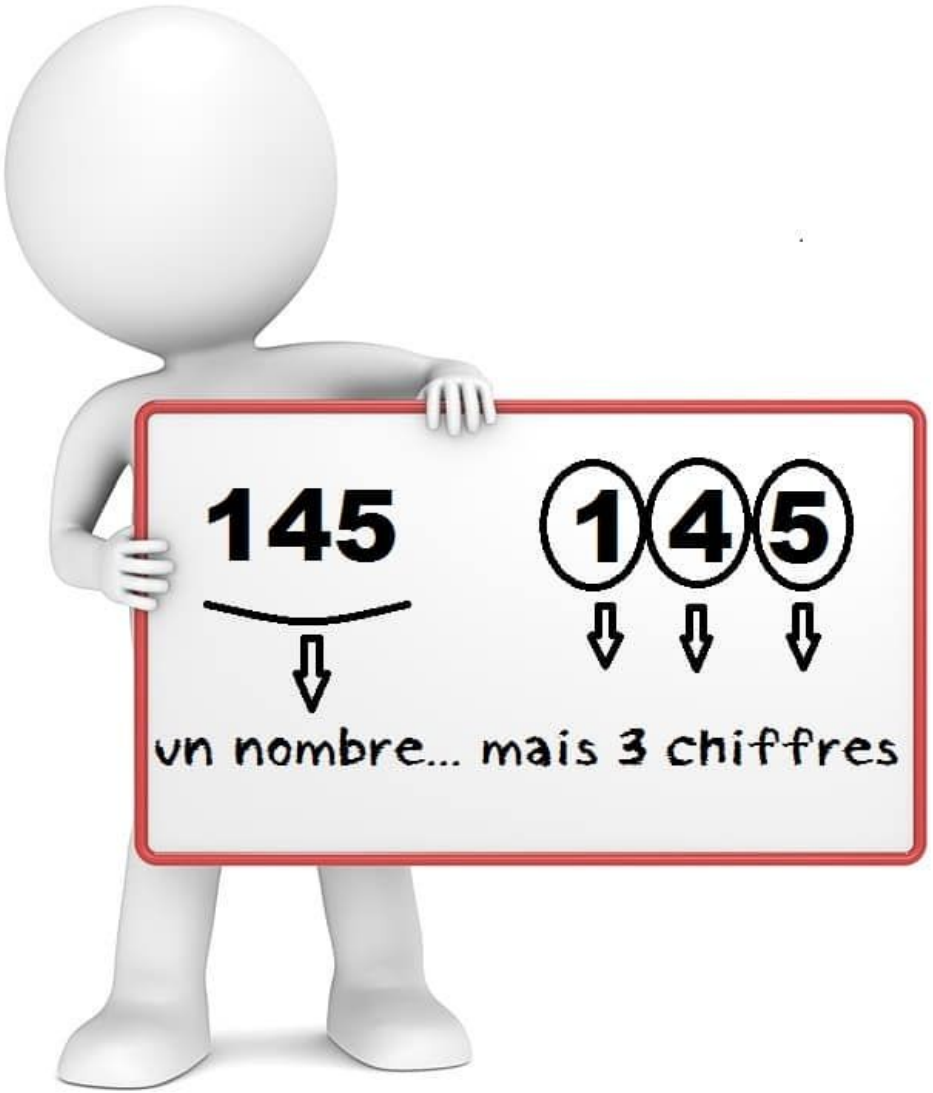

Chiffre ou nombre ?

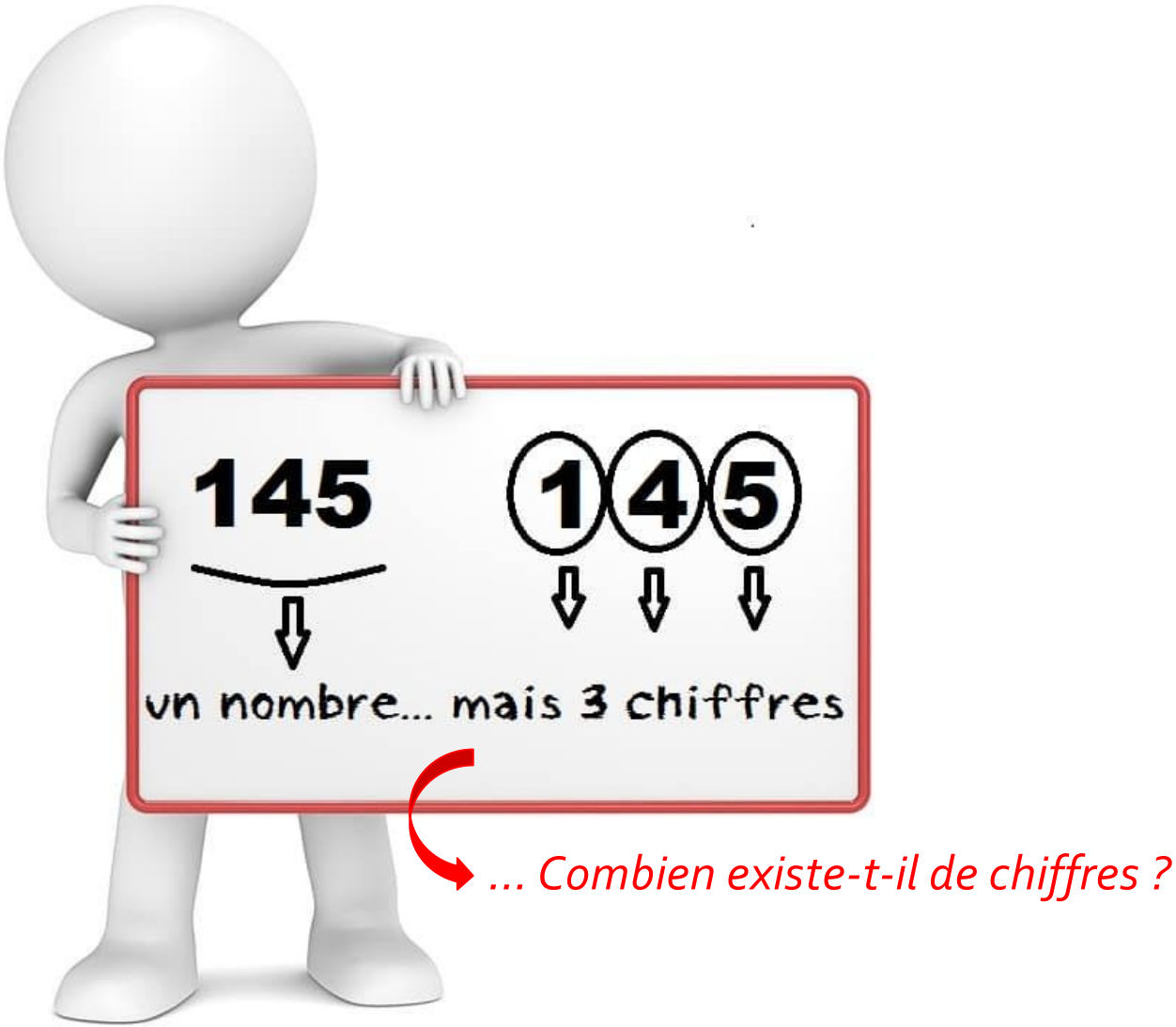

Chiffre
ou
nombre ?

CHIFFRE DE / NOMBRE DE

23

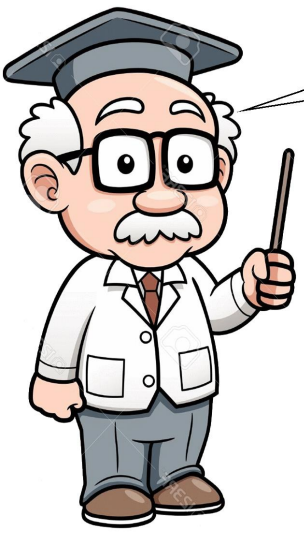

est le **nombre des dizaines**

C	D	U
2	3	1

CHIFFRE DE / NOMBRE DE

Chiffre
ou
nombre ?

23 est le **nombre des dizaines**

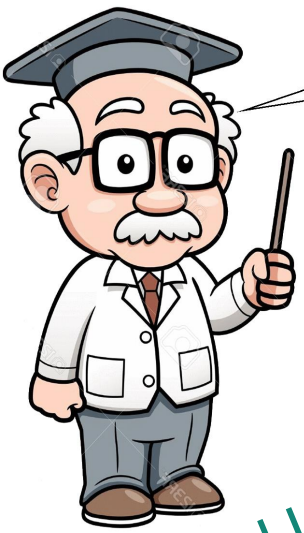

C	D	U
2	3	1

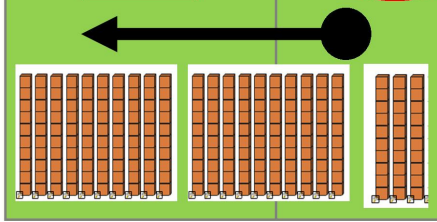

Un peu
d'entrainement
☺

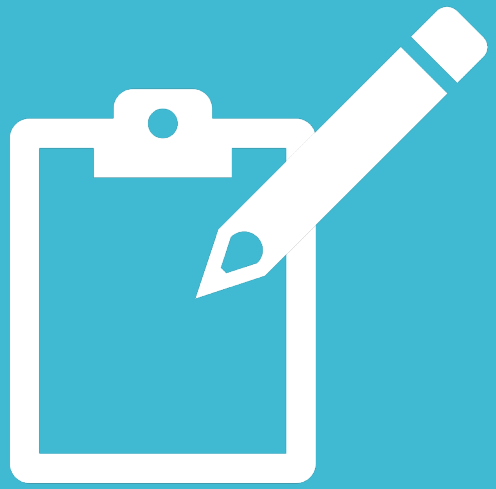

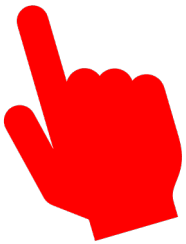

- Quel est le **chiffre** des… ?

Chiffre
ou
nombre ?

CHIFFRE DE / NOMBRE DE

23 est le **nombre des dizaines**

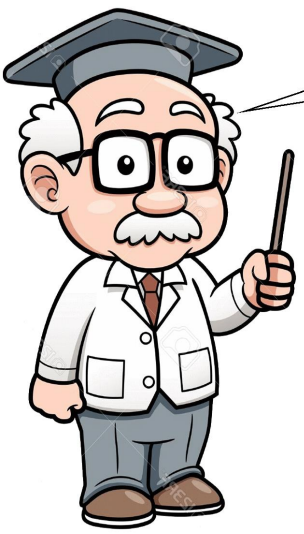

C	D	U
2	3	1

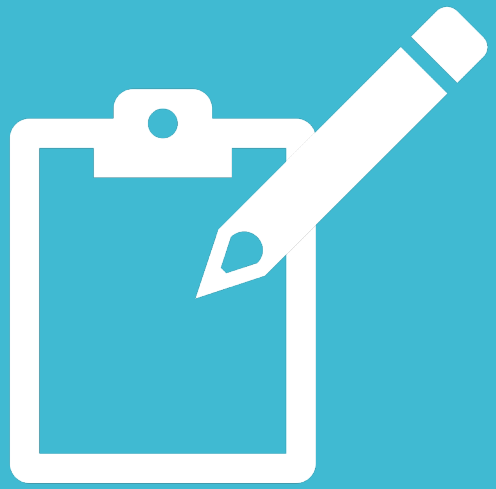

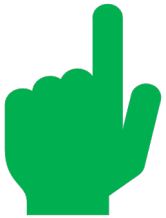

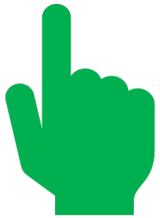

- Quel est le **nombre** de…?

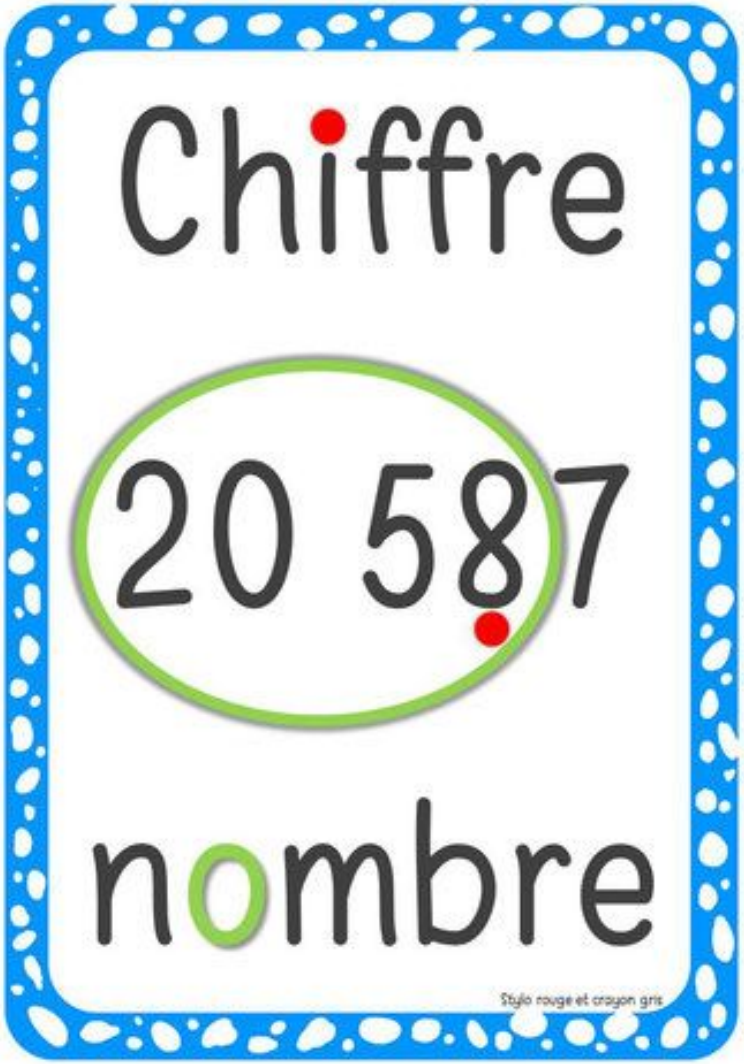

Chiffre
ou
nombre ?

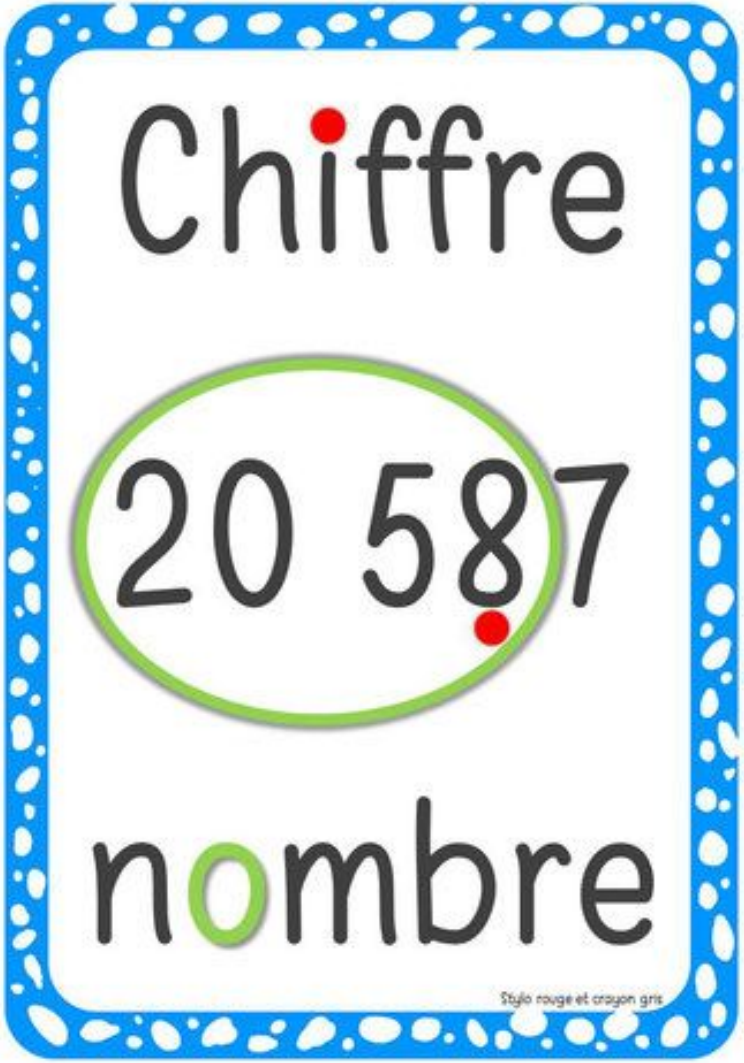

Chiffre
ou
nombre ?

0, 1, 2, 3, 4, 5, 6, 7, 8, 9

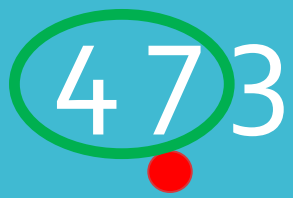

4 7 3

Chiffre des dizaines :

Nombre de dizaines :

Chiffre des dizaines : **7**

Nombre de dizaines : **47**

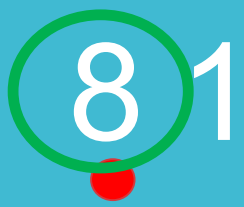

8 1

Chiffre des dizaines :

Nombre de dizaines :

Chiffre des dizaines : **8**

Nombre de dizaines : **8**